Nome: _____ Data: _____ /_____ /_____

Os estados físicos da água

1. Completa o quadro seguinte.

Alteração dos estados físicos		
Designação		Descrição
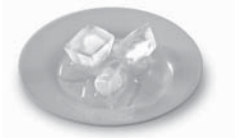		Passagem da água em estado sólido para o estado líquido.
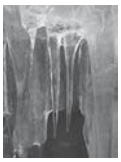	Solidificação	
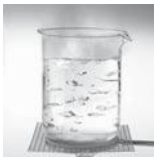		Passagem da água em estado líquido para o estado gasoso.
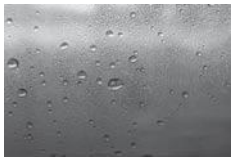	Condensação	

2.

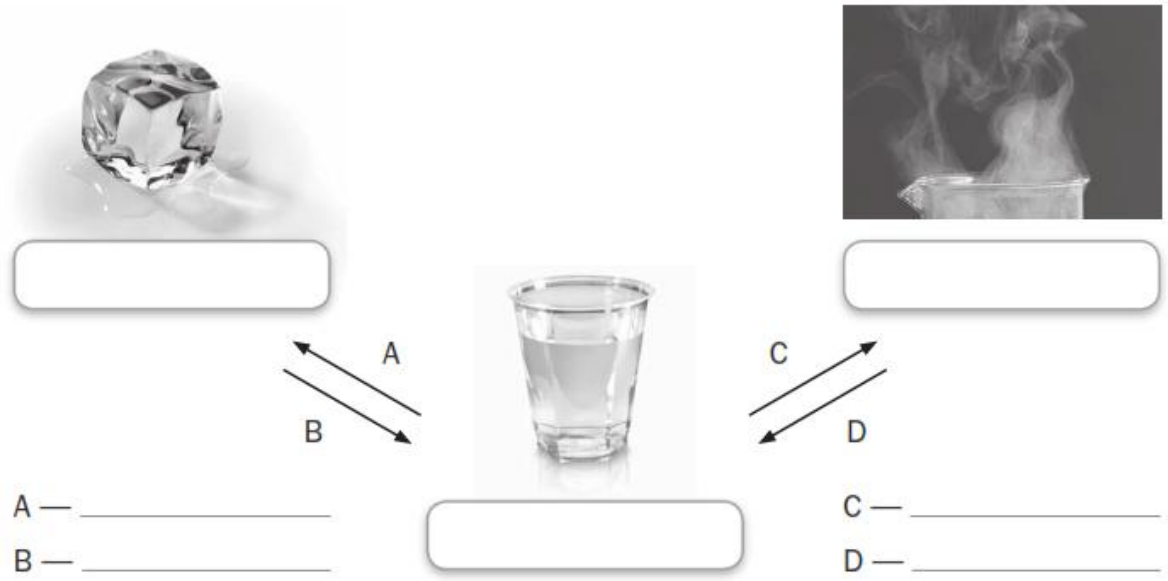

Completa o esquema seguinte, preenchendo a legenda.