- Na tabela estão registados os mecos que cada criança conseguiu derrubar num jogo de *bowling*. Observa com atenção a legenda.

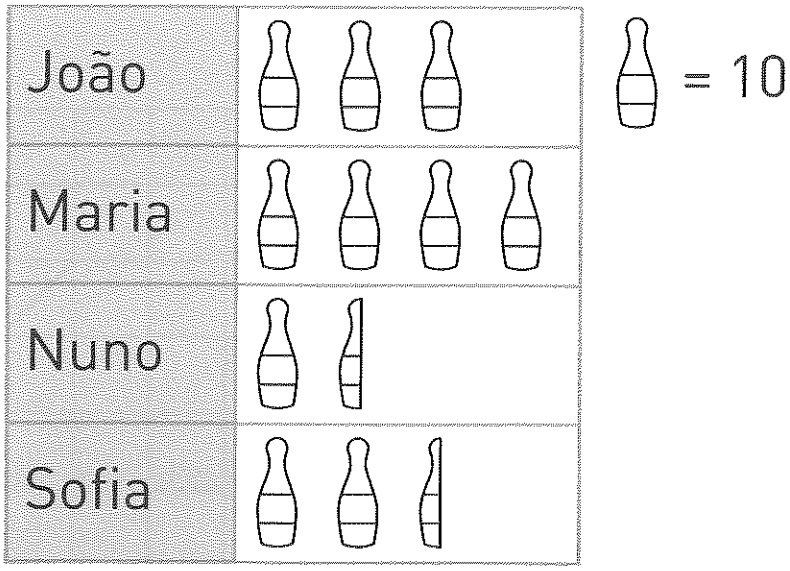

- No gráfico, pinta de cores diferentes o número de mecos que cada criança derrubou.

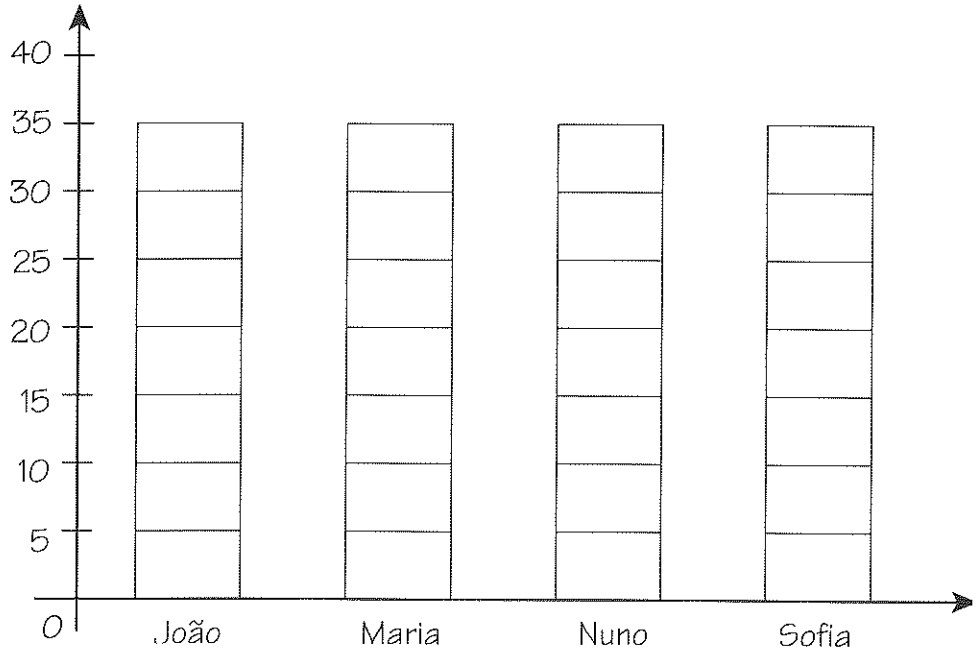

- Responde.

  – *Quem é que derrubou mais mecos?*

  – *Quem é que derrubou menos mecos?*